GEOGRAFIA CL. 1^

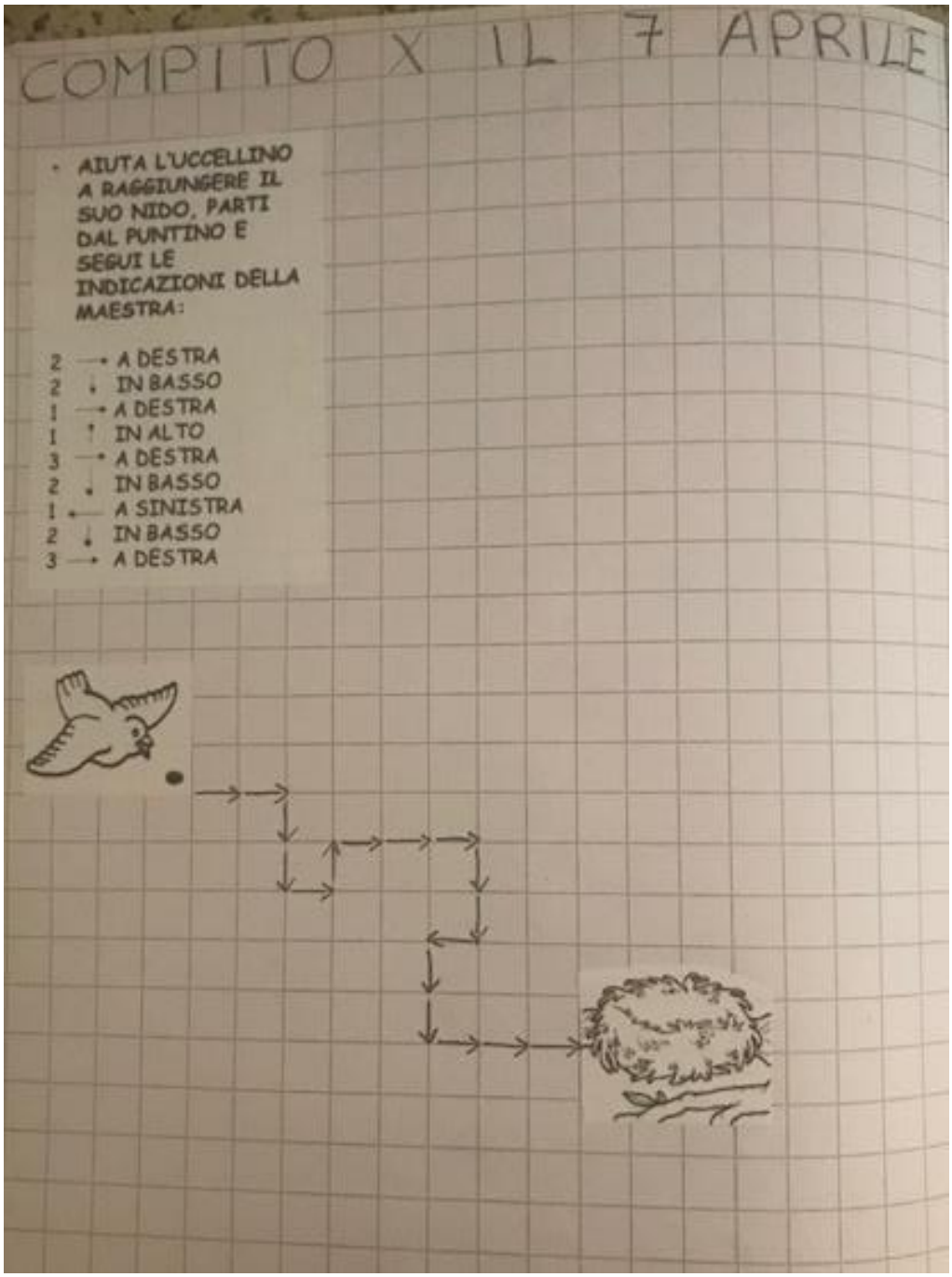

CIAO BIMBI, ECCO LA CORREZIONE DEL COMPITO

ADESSO GUARDA IL VIDEO https://youtu.be/mnGRDVBegh4 E POI RICOPIA L'ATTIVITÀ SUL QUADERNO

MARTEDÌ 7 APRILE

LA POSIZIONE DEGLI OGGETTI NELLO SPAZIO

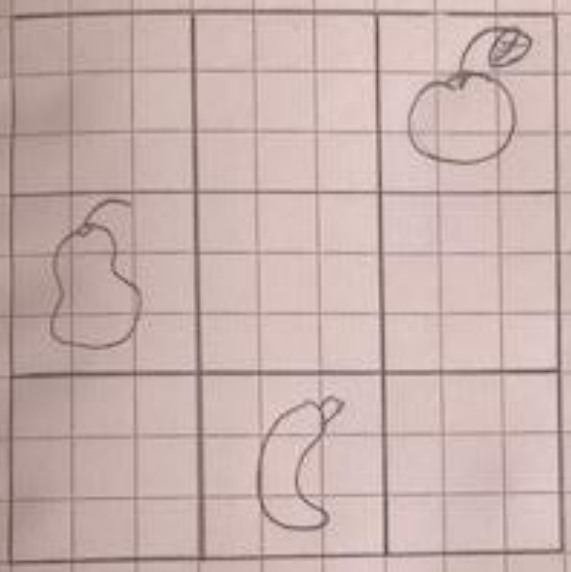

DISEGNA:

UNA IN ALTO A DESTRA

UNA IN MEZZO A SINISTRA

UNA IN MEZZO IN BAS

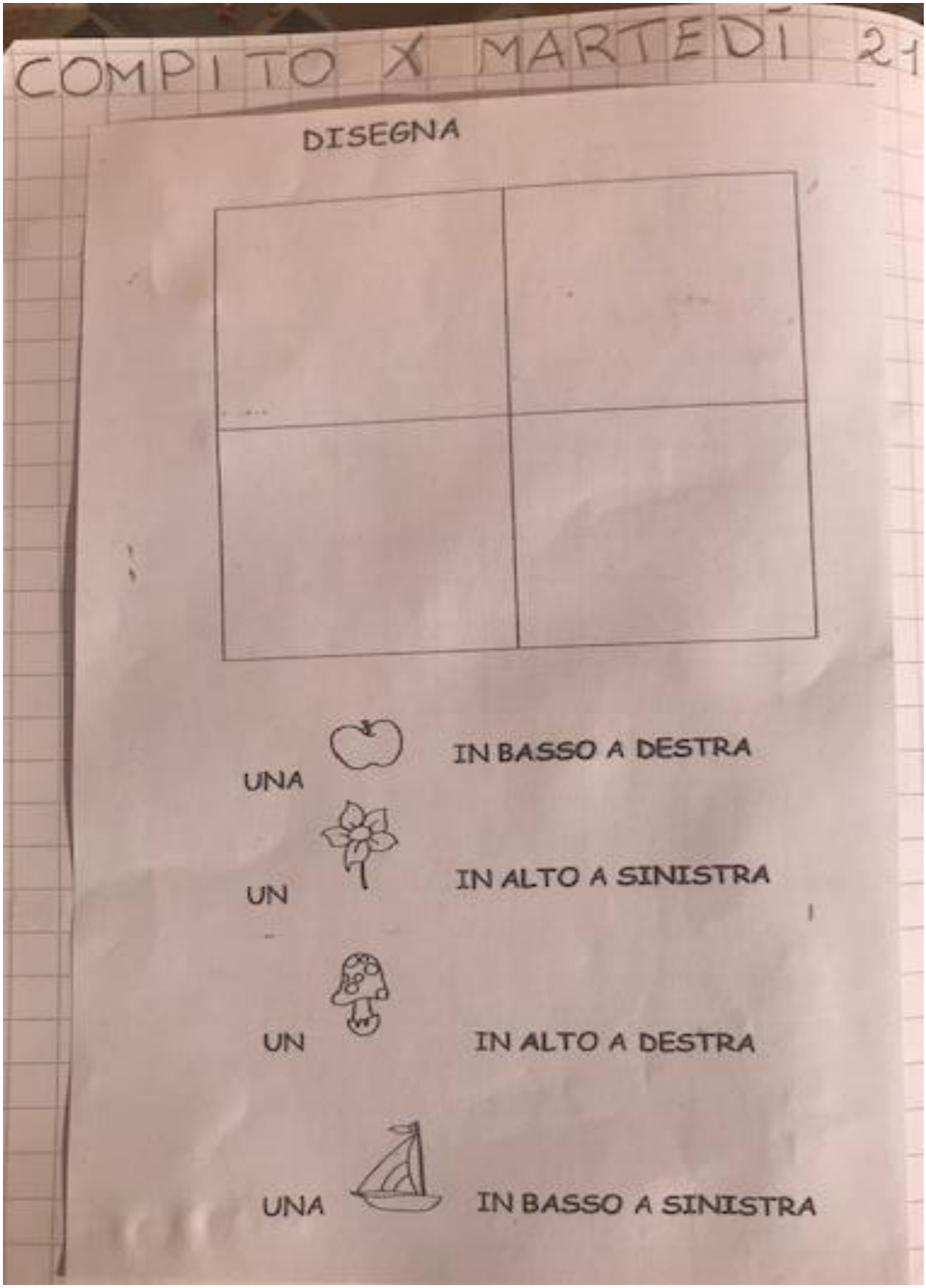

LA TABELLA DEL COMPITO SI PUÒ ANCHE RICOPIARE <u>(4 QUADRATI UNITI DI 6 QUADRETTI CIASCUNO)</u> SE NON PUOI STAMPARLA